Kopfgeometrie: Übungsblatt 1

Name: _____

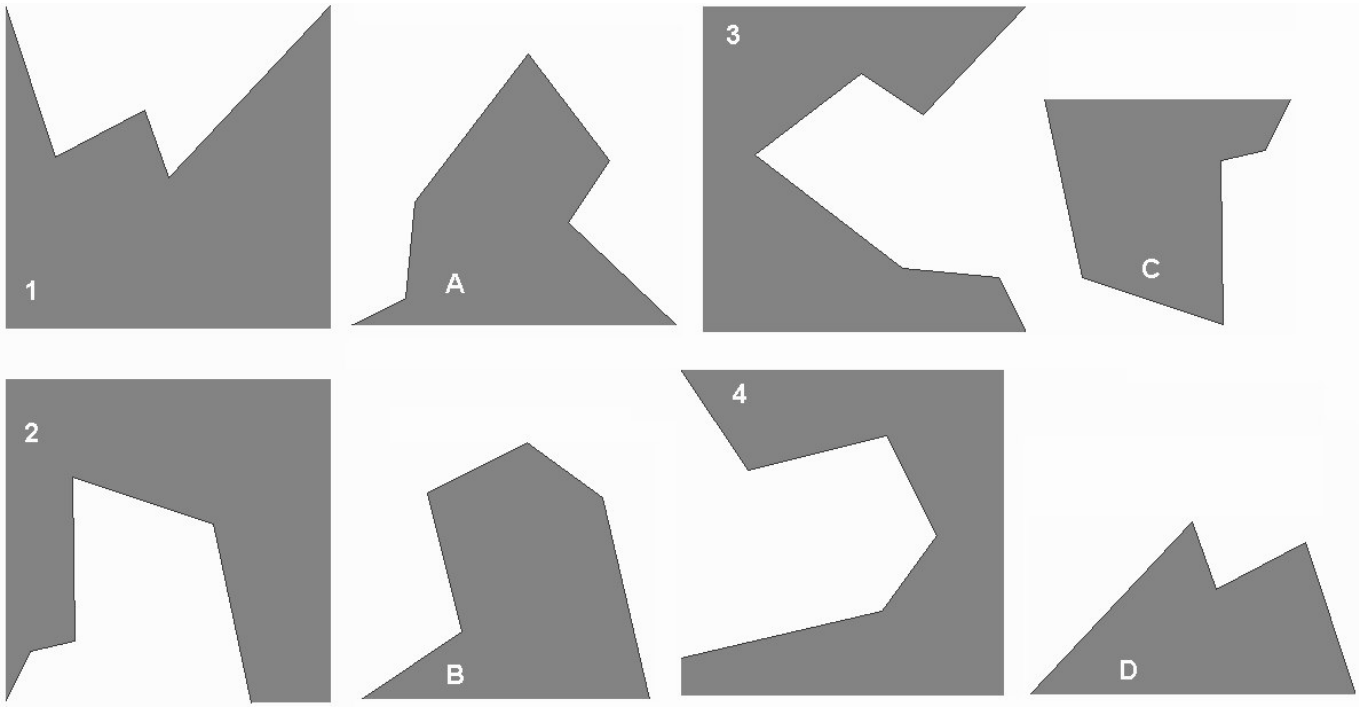

Mit welchem Gebilde (A bis D) kann man die Figuren (1 bis 4) jeweils zu einem Quadrat ergänzen? Ordne zu! (Beispiel: 8F)

_____

Kopfgeometrie: Übungsblatt 1

Name: _____

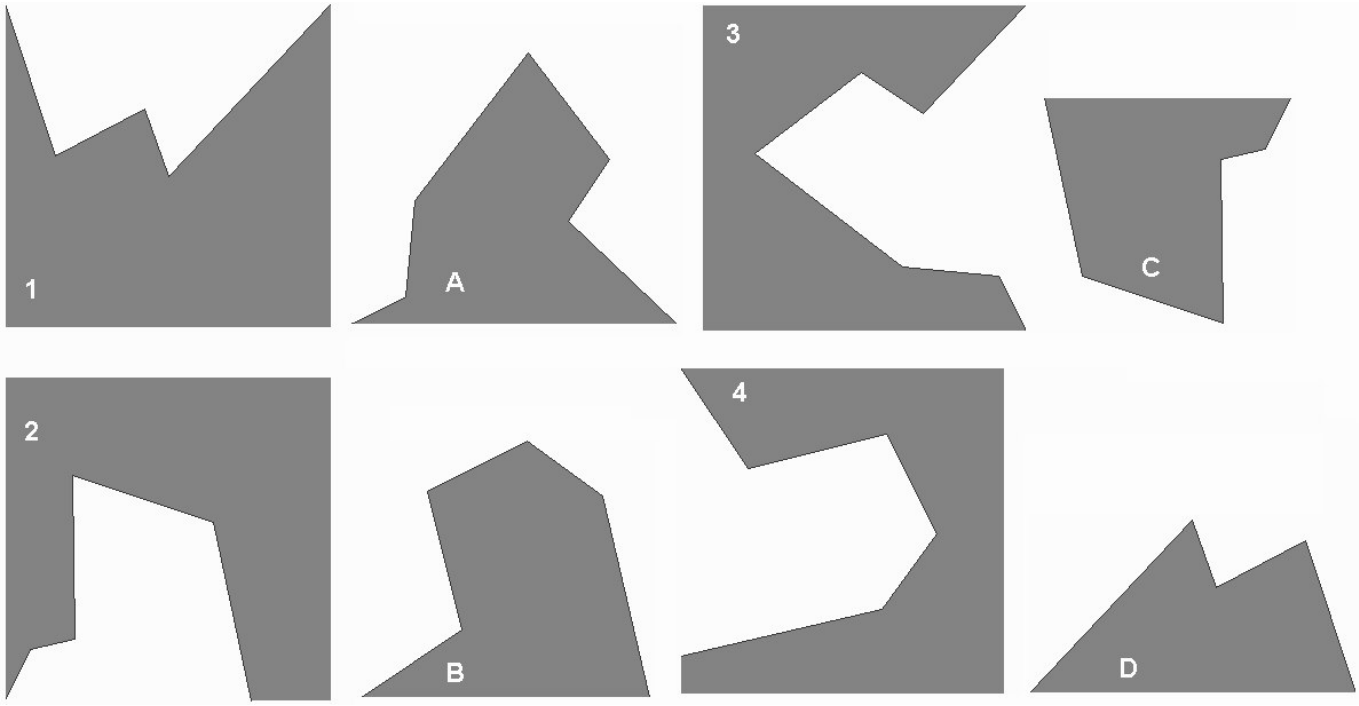

Mit welchem Gebilde (A bis D) kann man die Figuren (1 bis 4) jeweils zu einem Quadrat ergänzen? Ordne zu! (Beispiel: 8F)

_____

Kopfgeometrie: Übungsblatt 1

Name: _____

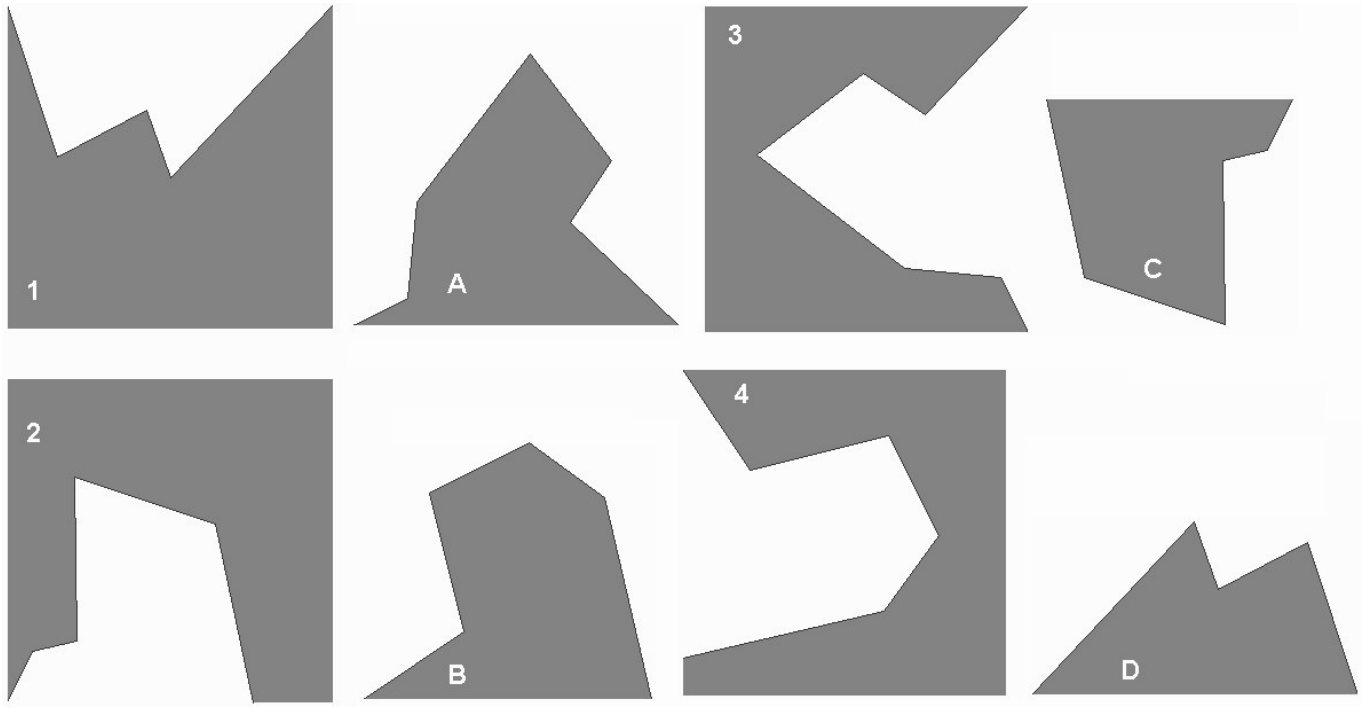

Mit welchem Gebilde (A bis D) kann man die Figuren (1 bis 4) jeweils zu einem Quadrat ergänzen? Ordne zu! (Beispiel: 8F)

Lösung: 1D, 2C, 3A, 4B