Geometrie: Übungsblatt 2

Name: _____

1. Wiederholung: Körperformen / Beschrifte folgende Abbildungen richtig!

1	2	3	4
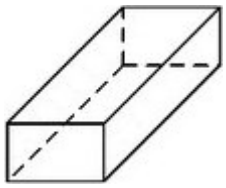	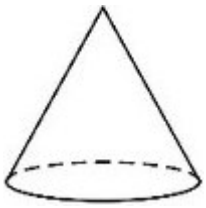	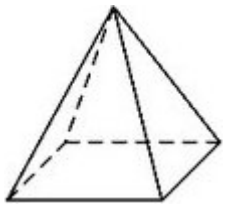	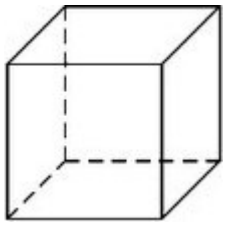

5	6	7
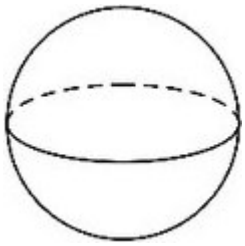	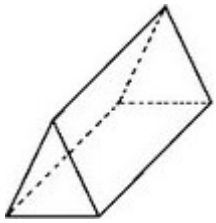	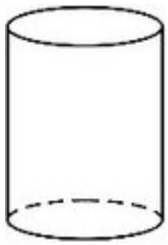

2.

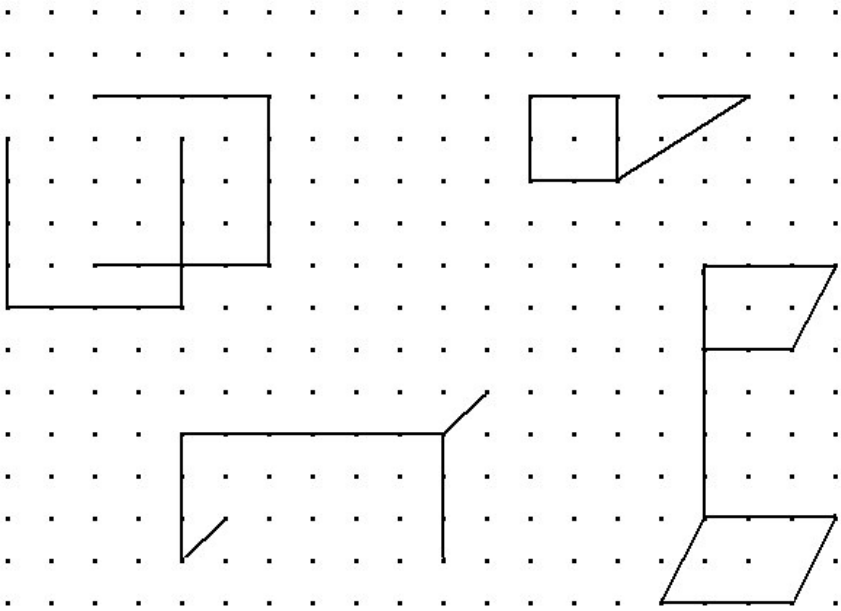

Ergänze die folgenden Abbildungen mit Linien, so dass durchsichtige Würfel oder Quader entstehen!

3.

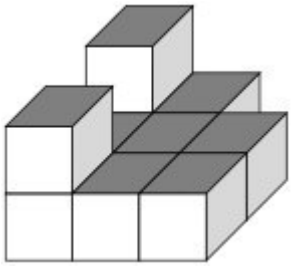

Du betrachtest folgendes Würfelgebäude von allen 4 Seiten (vorne, rechts, links, hinten).
   a)

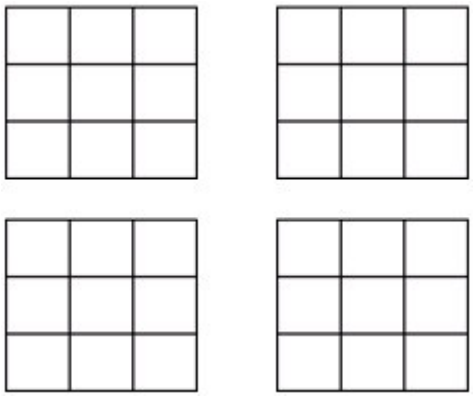

Schreibe hierzu alle Baupläne auf!

   b) Wie viele Steine fehlen minestens noch bis zur Entstehung eines Würfels? _____